Sch. I | Nome: ..... Cognome: ..... Classe: .....

1

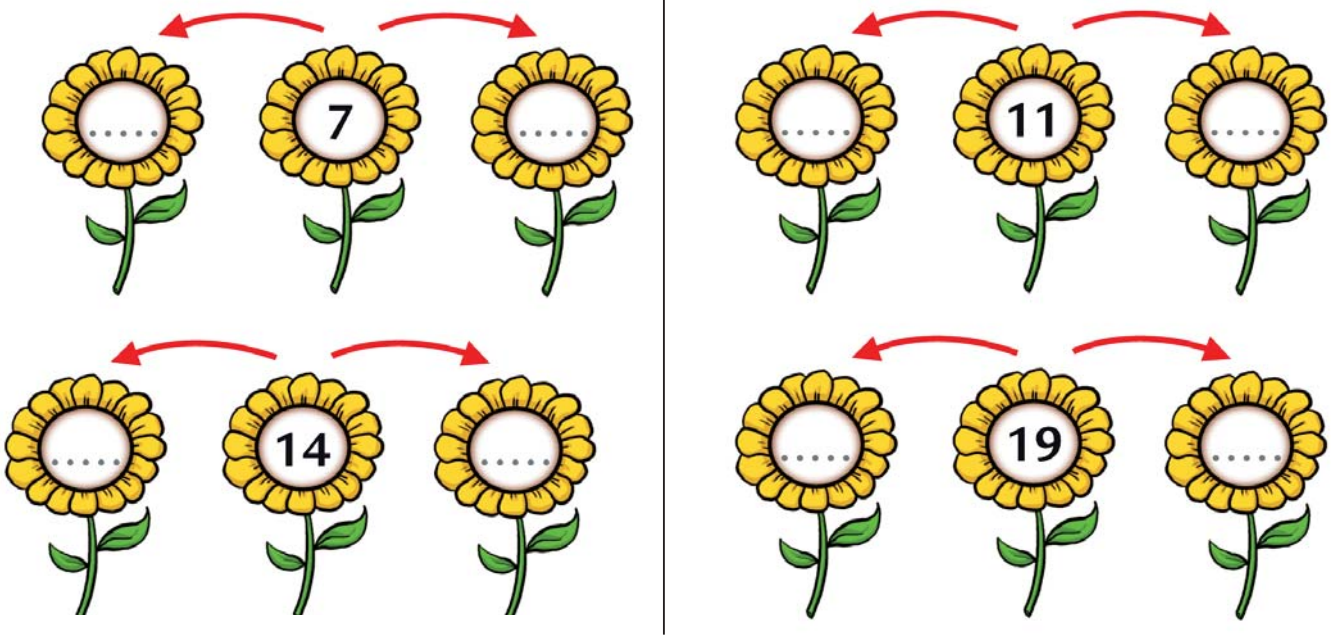

Scrivi il numero **precedente** e quello **successivo**.

2 Riscrivi i numeri in ordine **decrescente** (cioè dal maggiore al minore).

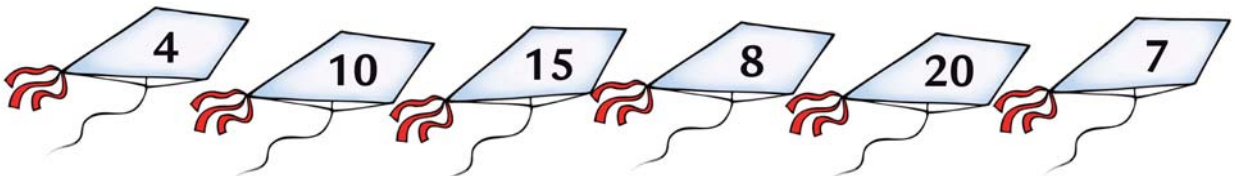

.....

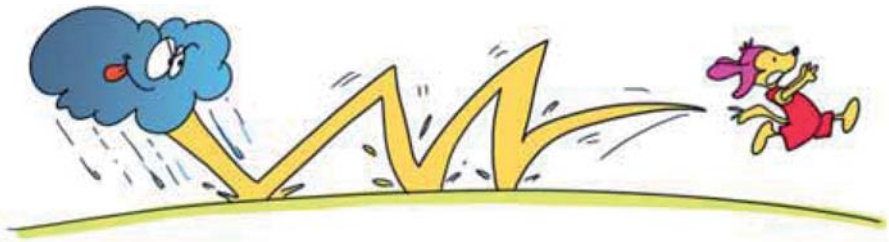

3 Confronta le coppie di numeri utilizzando i segni **>** (**maggiore**), **<** (**minore**), **=** (**uguale**).

8		5	4		4	10		12
14		11	20		10	17		15

EDITRICE LA SCUOLA primaria

Sch. 2 | Nome: ..... Cognome: ..... Classe: .....

1

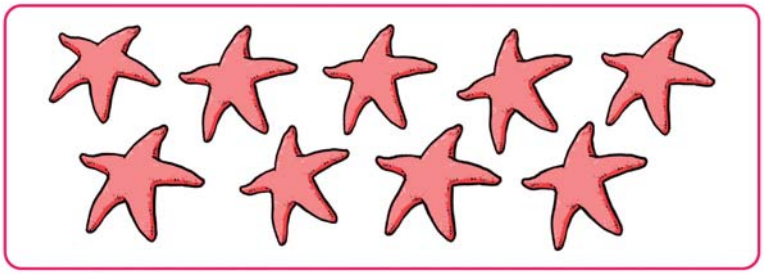

Conta gli elementi. Poi scrivi il numero sia in cifre sia in lettere e registra nella tabella.

da	u
.....	.....

.....

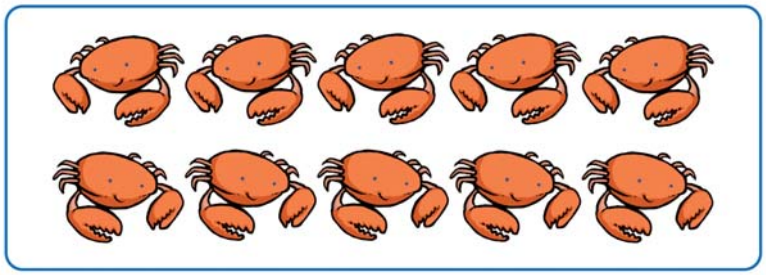

da	u
.....	.....

.....

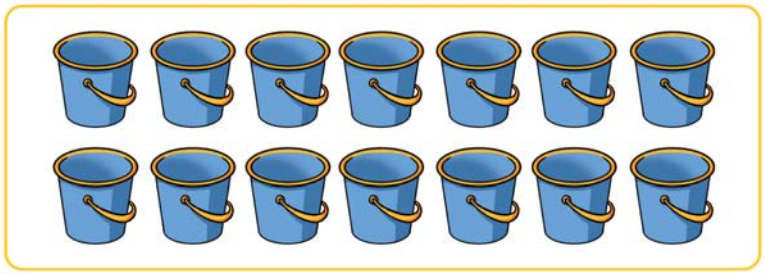

da	u
.....	.....

.....

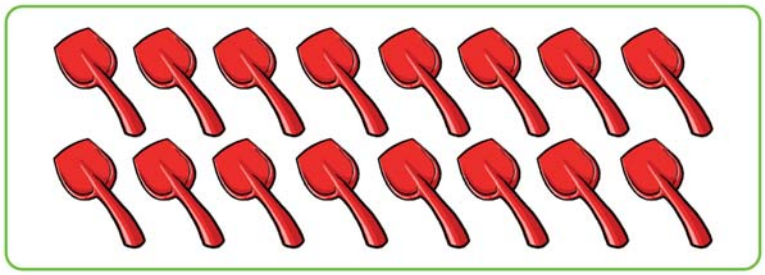

da	u
.....	.....

.....

EDITRICE LA SCUOLA primaria

Sch. 3 Nome: ..... Cognome: ..... Classe: .....

1 Cerchia gli elementi indicati dai numeri.

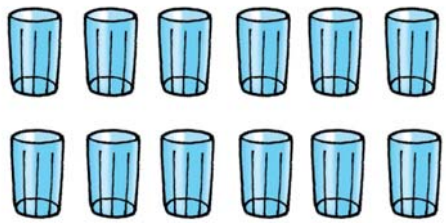

8

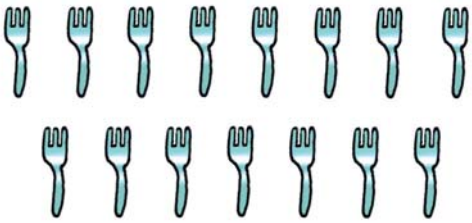

10

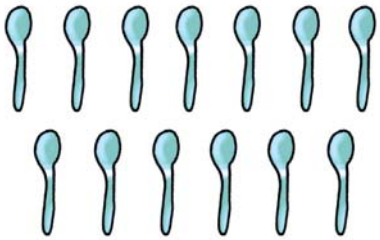

11

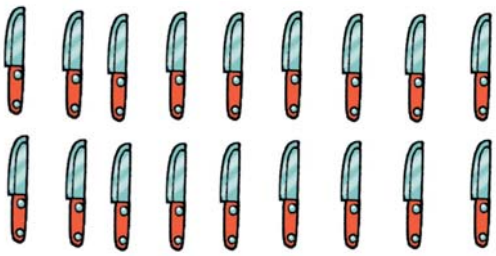

18

2 Esegui le **addizioni**.

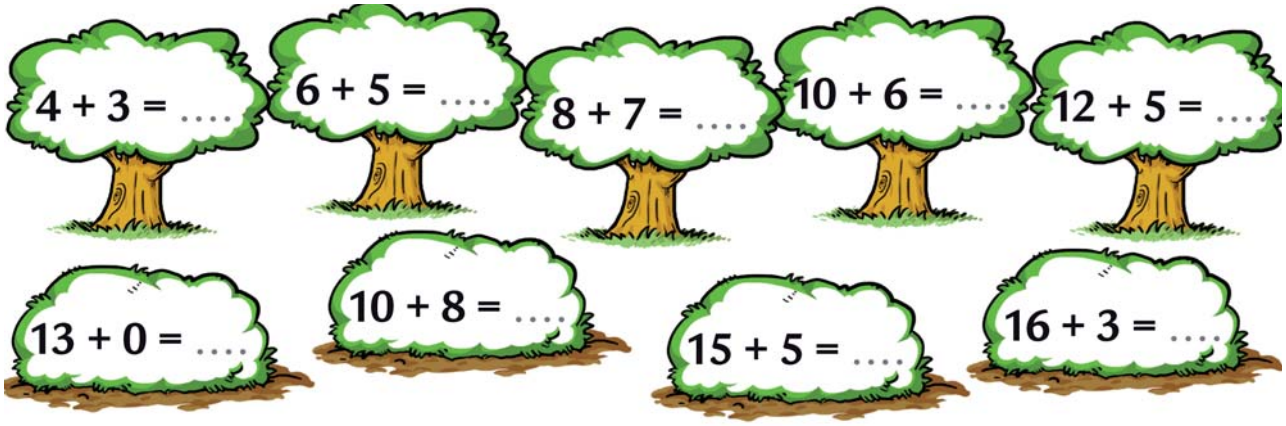

3 Esegui le **sottrazioni**.

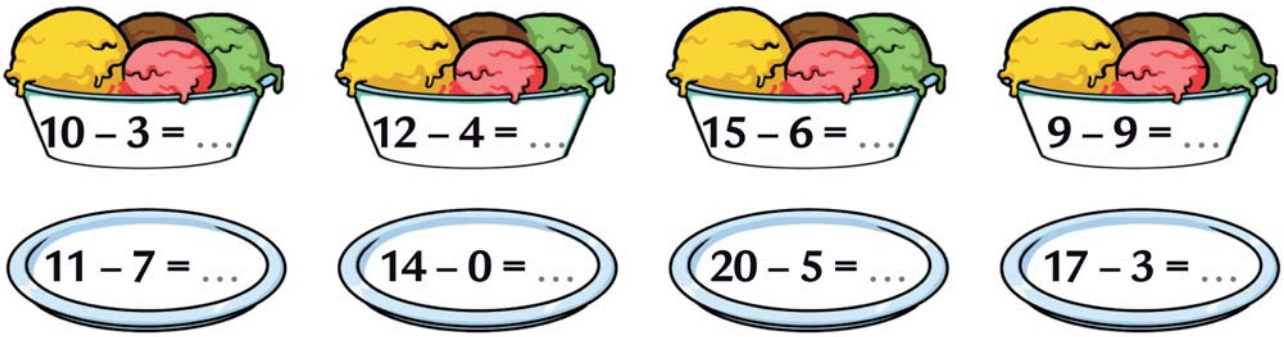

EDITRICE LA SCUOLA primaria