Scheda 1

1. LEGGI LA FILASTROCCA.

Regina, Reginella,
quanti passi devo fare per arrivare
al tuo castello bello bello
con la piuma e con l'anello?

2.

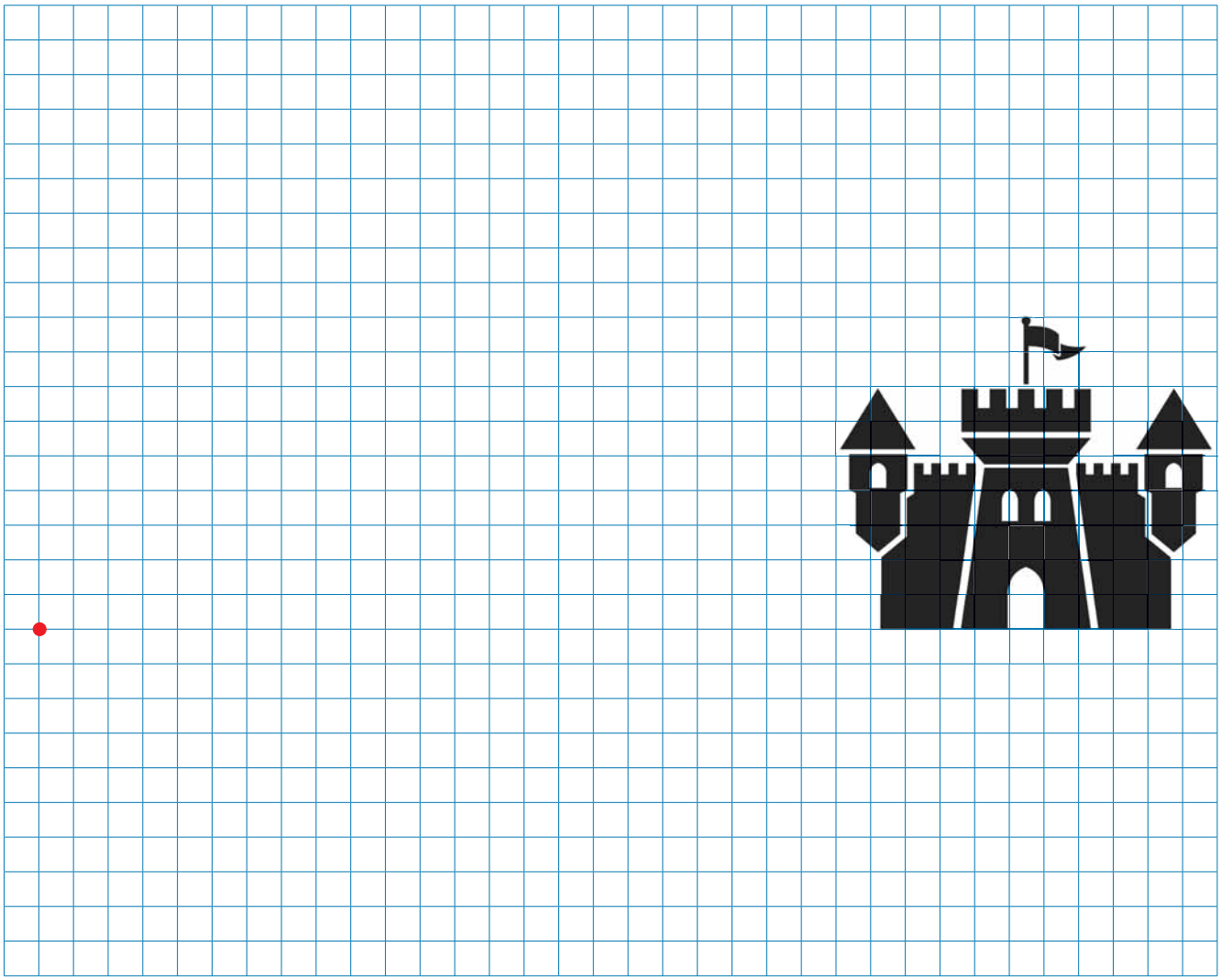

DISEGNA I TRE PERCORSI SECONDO LA LEGENDA E RISPONDI ALLE DOMANDE.

Legenda:
1 quadretto = un passo da formica
2 quadretti = un passo da leone
3 quadretti = un passo da elefante

• Quanti passi da formica si devono fare per arrivare al castello? .....

Scheda 1

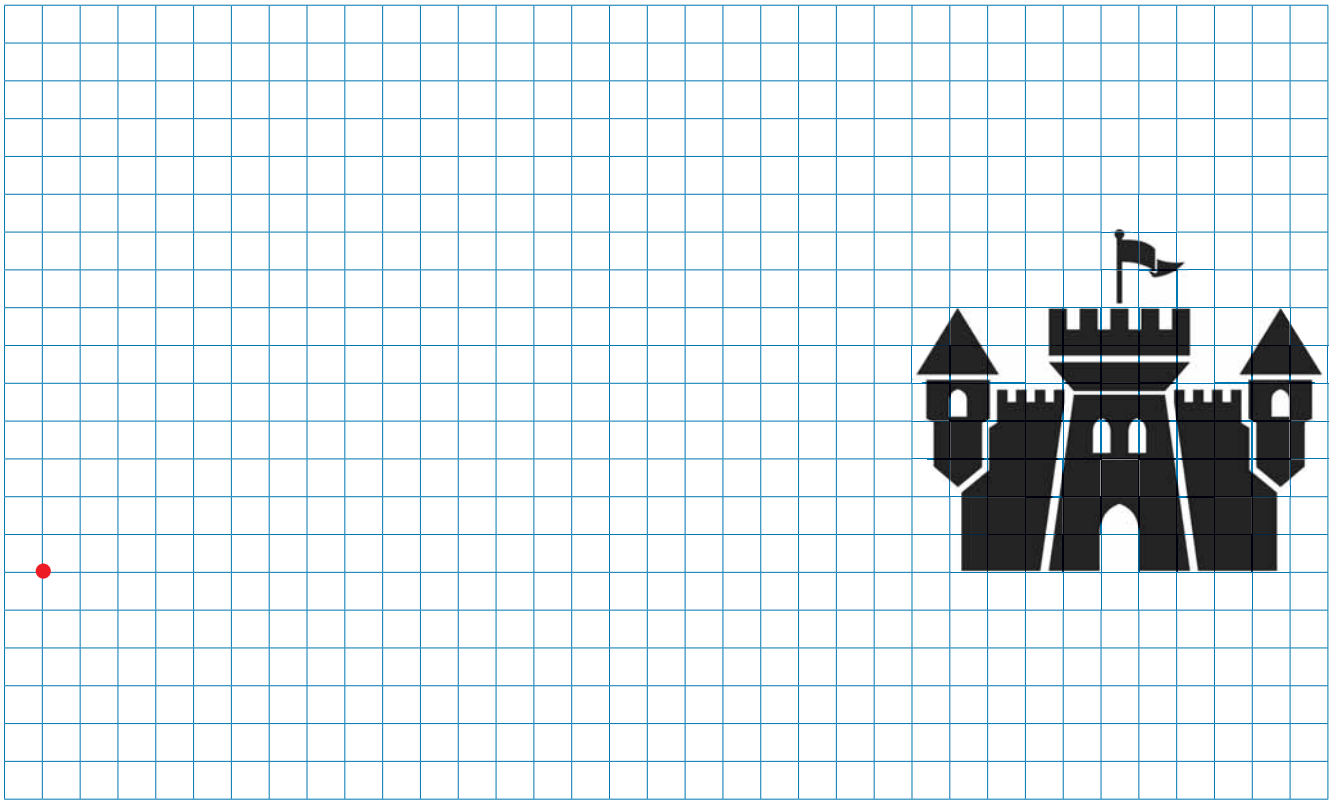

• Quanti da leone? . . . . . .

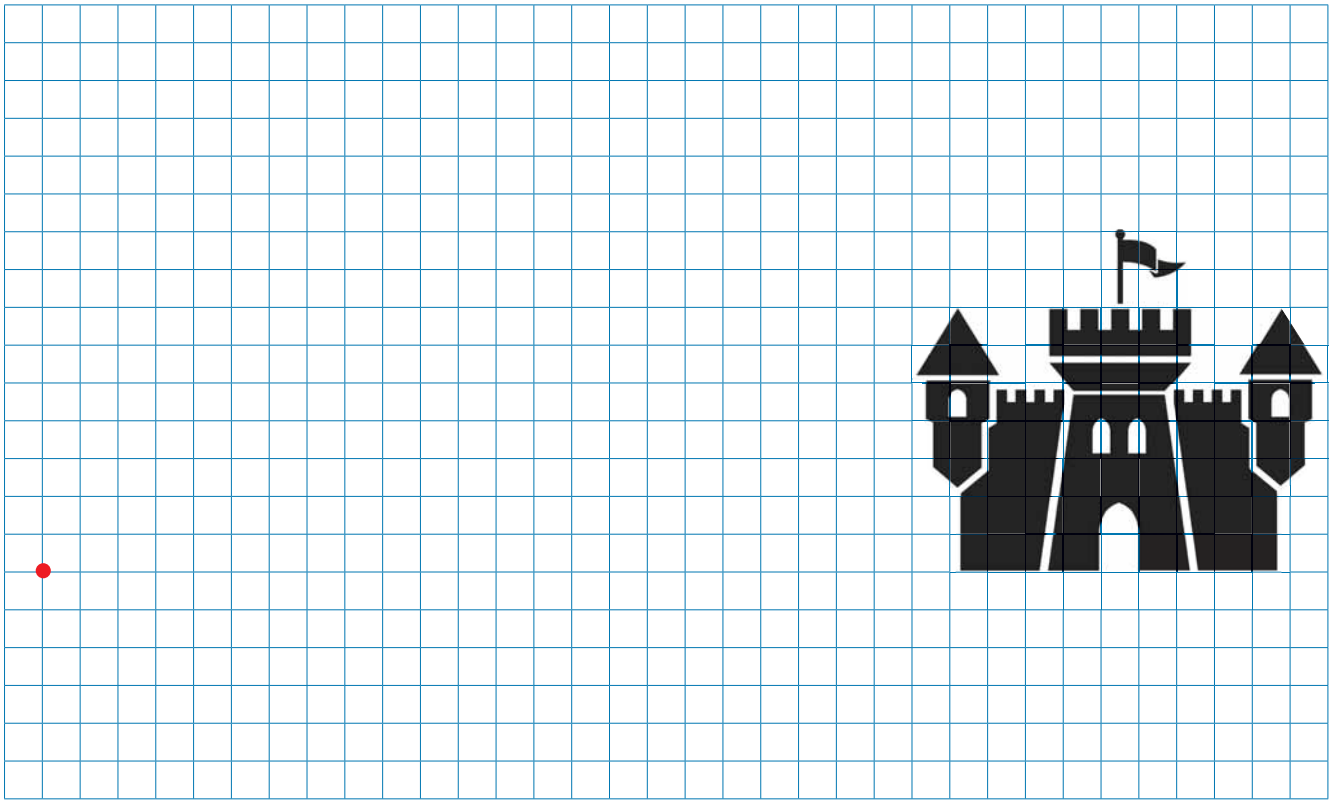

• Quanti da elefante? . . . . . .